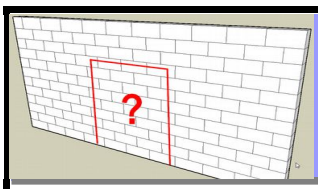

# Réaliser une baie dans un mur

## Fiche élève



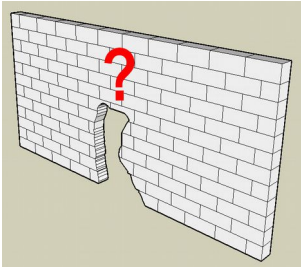

**1°) Est-il possible de faire un trou dans un mur de pierre ? Quel en est le risque ?**

**2°) Numéroter et colorier en gris les briques enlevées ? Pourquoi le mur s'écroule t-il ? Colorier en jaune la brique qui chutera.**

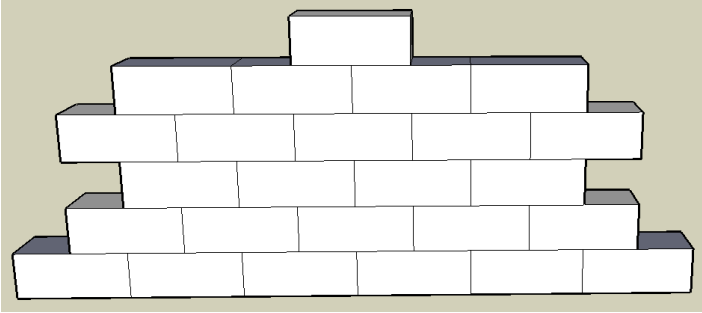

**A- La voûte en encorbellement :**

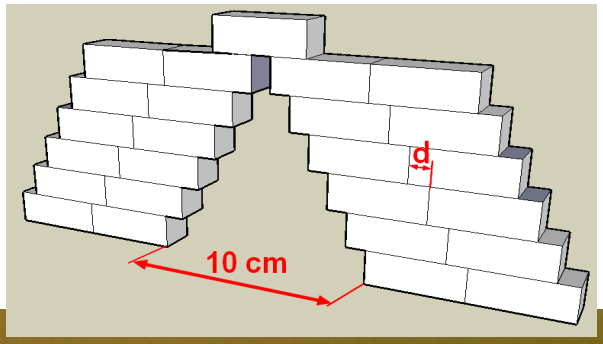


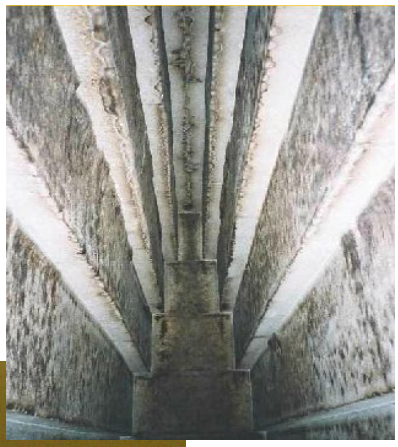

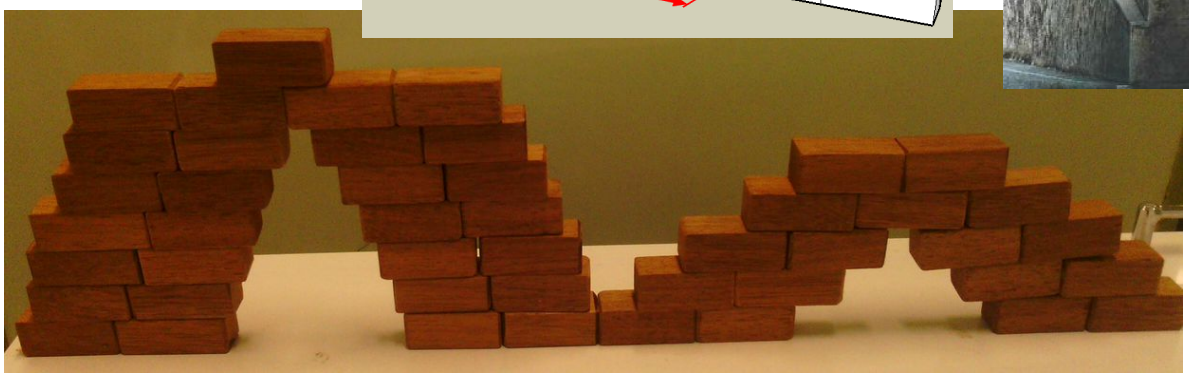

Compléter le tableau par les flèches qui conviennent :

| Distance d | Poids supporté stabilité | Hauteur de la voûte | Nombre de briques consommées |
|---|---|---|---|
| ↗ | | | |
| ↘ | | | |

## B - Le linteau monolithique :

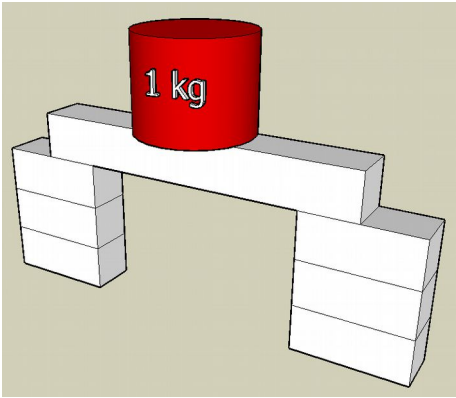


Faire un schéma et représenter par une flèche les poids s'exerçant sur chaque pile :

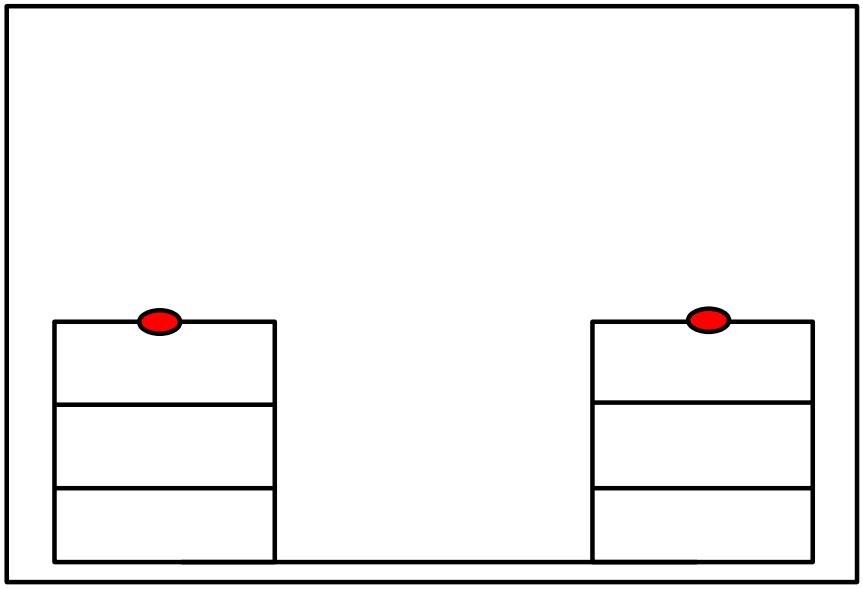

Quel est le poids supporté par chaque pile ?

…….....

## C - Le linteau à claveaux :

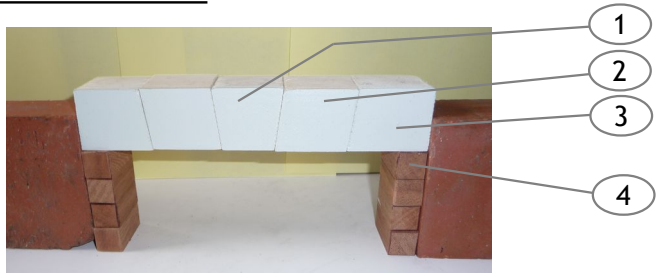

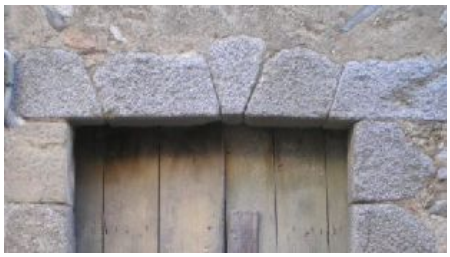

Relier par un trait l'élément désigné.

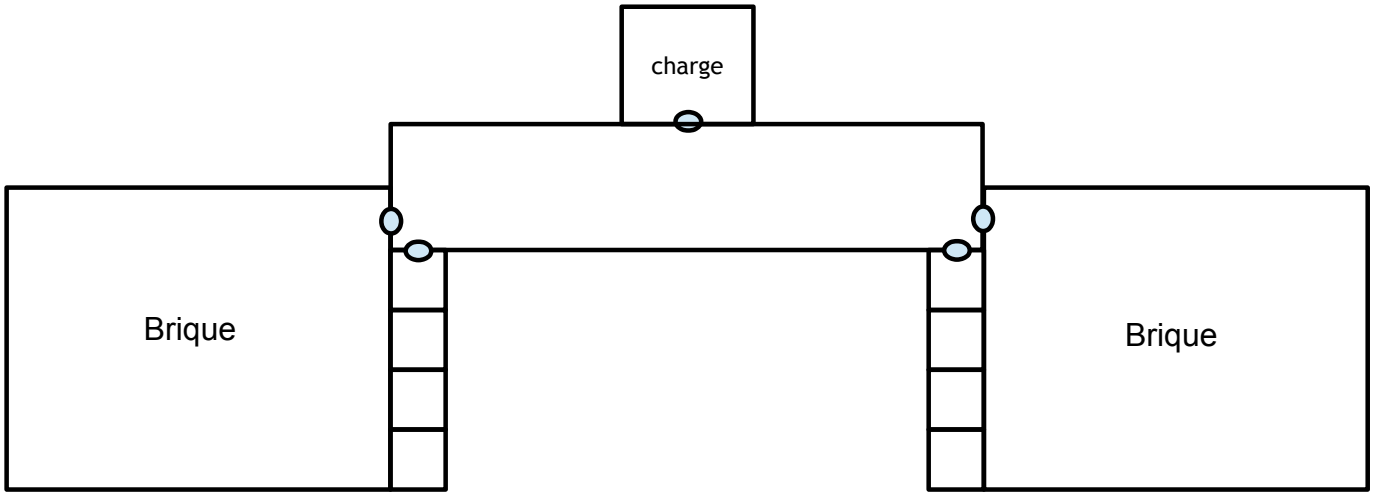

Faire un schéma de l'appareillage :

## D - La voute

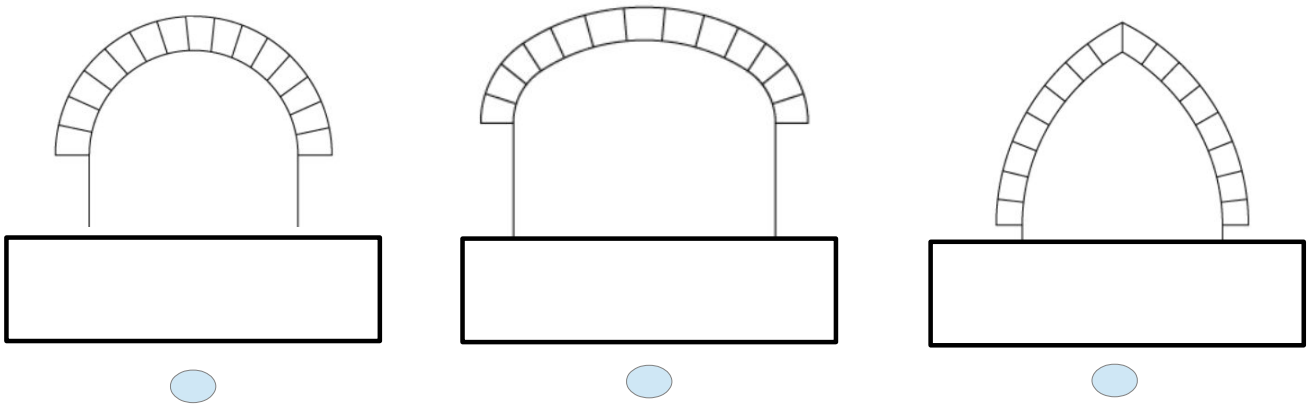

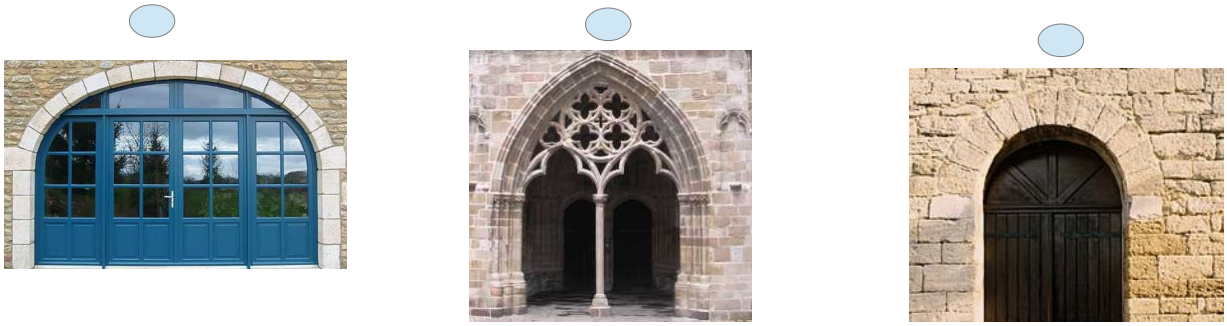

Nommer les arcs suivants  puis relier chaque dessin à la photo qui convient:

Schéma de la maquette : Tracer sur le schéma les flèches montrant la direction des poussées.

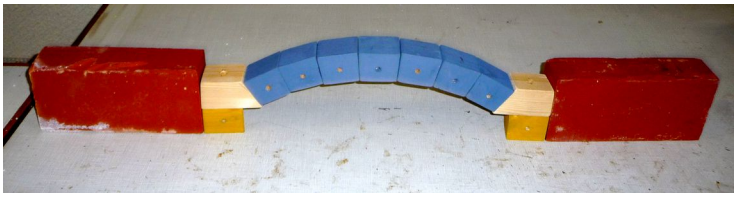

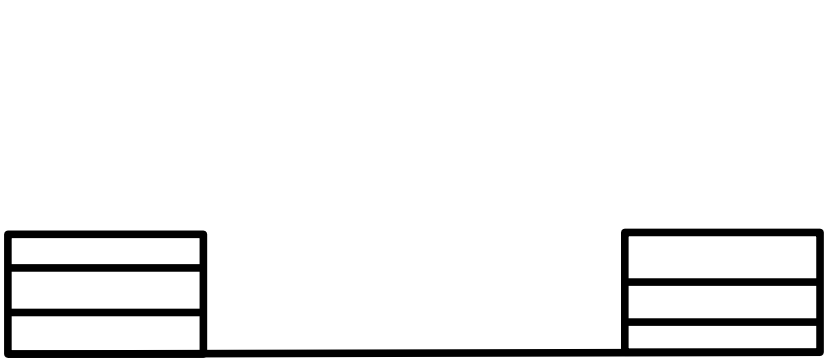